ESTUDO ACOMPANHADO

Matemática / 9ºano

Ficha de Trabalho 6 – *Proporcionalidade Inversa (2)*

1 – Diz, para cada uma das tabelas, que tipo de relação existe entre as variáveis x e y.

a)

x	2	3	4	12
y	36	24	18	6

b)

x	0	3	6	9
y	0	1	2	3

2

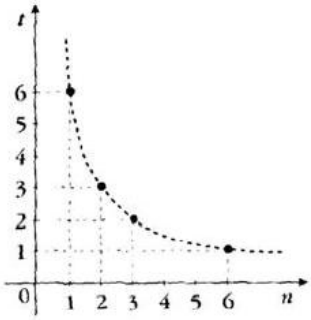

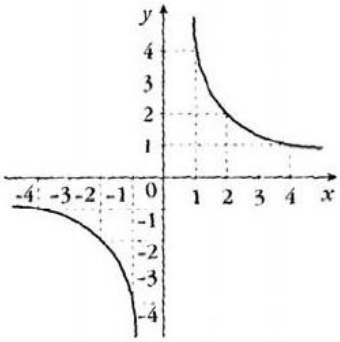

- Os gráficos que se seguem são gráficos de proporcionalidade inversa. Indica a constante de proporcionalidade e a expressão analítica das funções representadas.

3

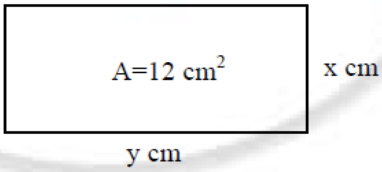

- Considera a função f que relaciona o comprimento y, em cm, e a altura x, em cm, de um rectângulo de área 12 cm^2:

$$x \xrightarrow[f]{} y = \frac{12}{x}$$

a) Justifica que se trata de uma função de proporcionalidade inversa;

b) Completa a seguinte tabela:

x	1	2	3	4	5	6	8	10	12
y									

c) Desenha o gráfico da função f com a ajuda da tabela.

WWW.DEPMATH.NET

4 - Para apoiar a sua equipa que ia jogar à Madeira, alguns adeptos resolveram alugar um avião. O custo do avião, independentemente do número de passageiros, é de 3990 euros.

a) Completa a tabela seguinte:

Número de passageiros n	10	20	25	40	50	80
Custo por passageiro t						

b) Escreve a expressão algébrica que relaciona n e t (definida na alínea a)) e representa graficamente t em função de n.

5 - No dia de anos do Raul, os seus amigos compraram uma prenda, sem saber ainda qual o número dos que queriam participar.
A tabela seguinte relaciona esse número (n) com a quantia que cabe a cada um (q).

n	2	3	5	10	12
q	1800				

a) Completa a tabela;
b) Haverá proporcionalidade inversa entre os valores de n e de q? Se sim, que representa a constante?
c) Escreve uma expressão analítica que dê valor de q em função de n.

6 - Para construir um muro em quinze dias são precisos 30 operários. Se se pretender fazer o muro em 10 dias, quantos operários são necessários?

7 - O comprimento do papel de um rolo varia inversamente com a espessura do papel. Se o papel tem 0,8 mm de espessura o rolo terá 90 m de comprimento. Calcula o comprimento de um rolo sabendo que neste a espessura do papel é 1,2mm.

8 - Uma camioneta transporta 20 caixas de maçãs com 40 maçãs cada caixa. Se retirarmos uma maçã de cada caixa, quantas caixas transportará a camioneta?

Soluções:

1. a)Proporcionalidade inversa. $y = \frac{72}{x}$; b) Proporcionalidade directa. $y = \frac{1}{3}x$;
   c) Proporcionalidade directa. $y = 2x$
2. $K_1 = 6$ e $t = \frac{6}{n}$; $K_2 = 4$ e $y = \frac{4}{x}$.
3. a) É uma função do tipo $y = \frac{k}{x}$, sendo k = 12.
   b)

x	1	2	3	4	5	6	8	10	12
y	12	6	4	3	2,4	2	1,5	1,2	1

4. a)

Número de passageiros n	10	20	25	40	50	80
Custo por passageiro t	399	199.5	159.6	99.75	79.8	49.88

   b) $t = \frac{3990}{n}$.
5.
   a)

n	2	3	5	10	12
q	1800	1200	720	360	300

   b) Há proporcionalidade inversa. A constante é 3600 e representa o custo da prenda.
   c) $q = \frac{3600}{n}$.
6. 45 operários.
7. 60 m.
8. Não se trata de uma proporcionalidade. A camioneta provavelmente transportará as mesmas 20 caixas.

WWW.DOMATH.NET